Chap 3: L'énergie	Comment transformer l'energie de l'eau en lumière ?	Nom : Prénom :
Séquence B Séance B2	**Chaîne d'énergie dans les transports**	

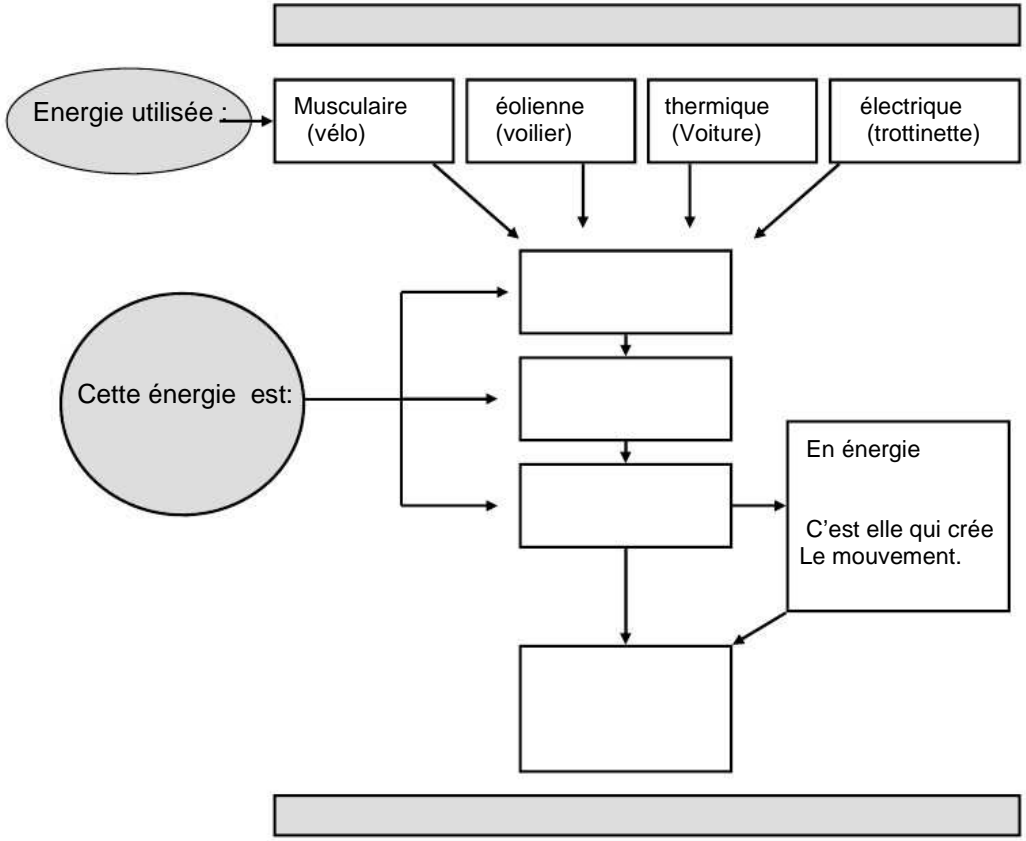

Les étapes permettant à un véhicule de se déplacer :

Dans le tableau suivant, nous allons voir pour 4 moyens de transport

-
-
-
-

Le détail du stockage, de la distribution, de la transformation de l'énergie ainsi que de la transmission de mouvement.

Tableau 1 à compléter

Coller les vignettes du document Ressources 1 Dans les+ cases	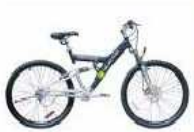	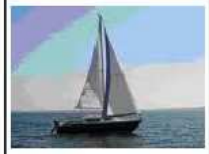	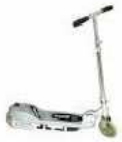	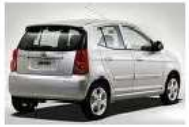
Energie utilisée				
Éléments servant à Stocker L'énergie utilisée				
Éléments servant à Distribuer L'énergie utilisée				
Éléments servant à Transformer L'énergie utilisée				
Éléments servant à Transmettre L'énergie utilisée				
Conséquences Sur L'environnement				

Document ressource 1 vignettes à découper pour compléter le document tableau 1

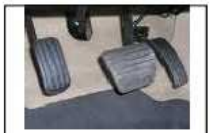

Accélérateur pédale

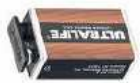

Batterie

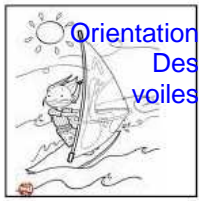

Orientation Des voiles

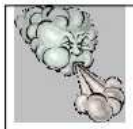

Eolienne

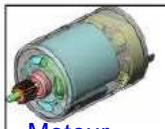

Moteur électrique

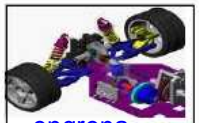

engrena-ges

Aucun

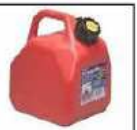

Attention il faut recycler les batteries et les piles

Réservoir

Aucun

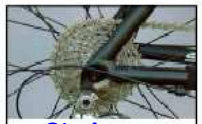

Chaîne pignons

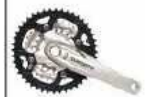

Pédalier plateaux

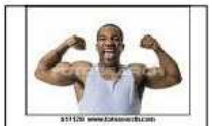

Corps

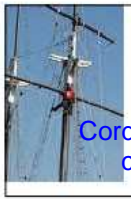

Mat Cordages coque

Rejet de gaz Polluant

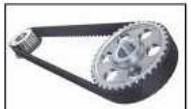

Poulies courroie

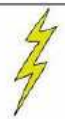

Electrique

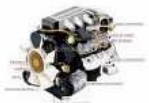

Moteur thermique

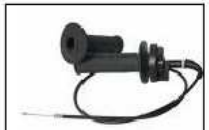

Accélérateur poignée

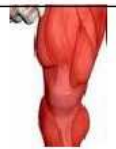

Musculaire

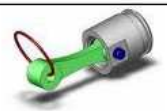

Thermique

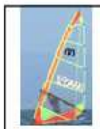

Voiles

Aucun

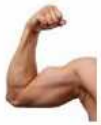

Aucun

Muscles